



# じ かん 時こくと 時間

## と けい み こと 時計を見て 答えましょう！ (6)


ねん 年

くみ 組

なまえ 名前


つぎの 時間は何分ですか。

1




こた 答え 10分

2




こた 答え 35分

3



こた 答え 45分

4



こた 答え 20分